Der Kreis und seine Teile

Was wird hier dargestellt? Schreibe die passenden Begriffe in die blauen Felder darunter und vervollständige die Erklärung.

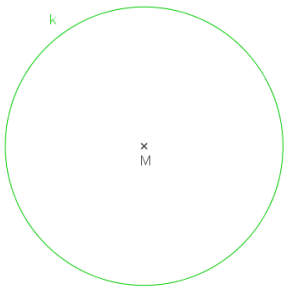	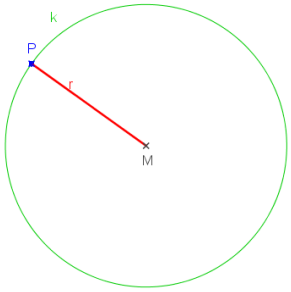	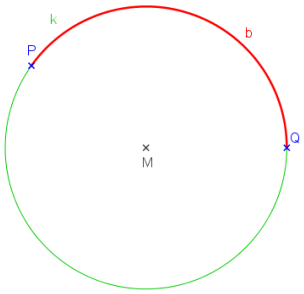
Kreislinie		
Alle Punkte, die den gleichen Abstand zum Mittelpunkt haben.	Der Abstand aller Punkte	Alle Punkte
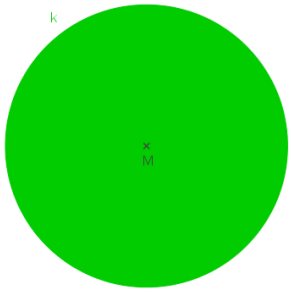	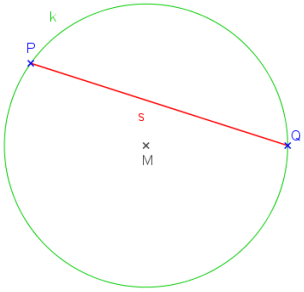	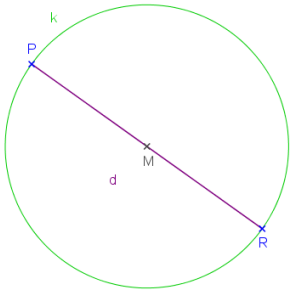
Alle Punkte, die	Die Strecke	Der
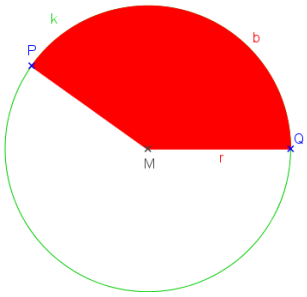	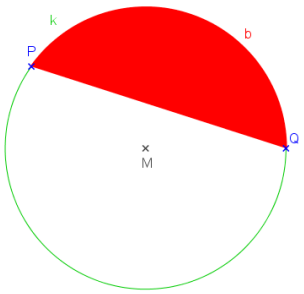	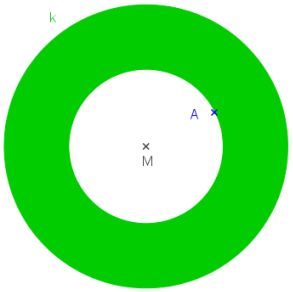
Die Fläche, die .	Die Fläche, die	Wenn aus einem