Lies die Anzeige auf den vier abgebildeten Messgeräten ab und schreibe deine Ergebnisse in der folgenden Form auf: I = 2000 mA= 2 A.

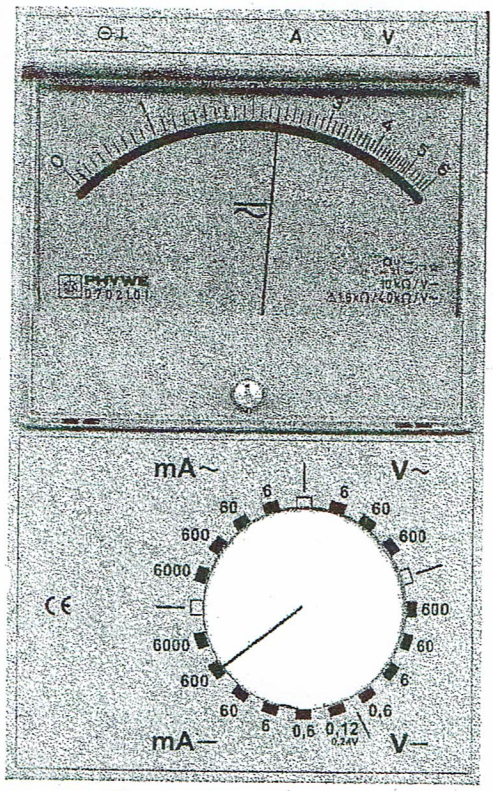

I = 230 mA

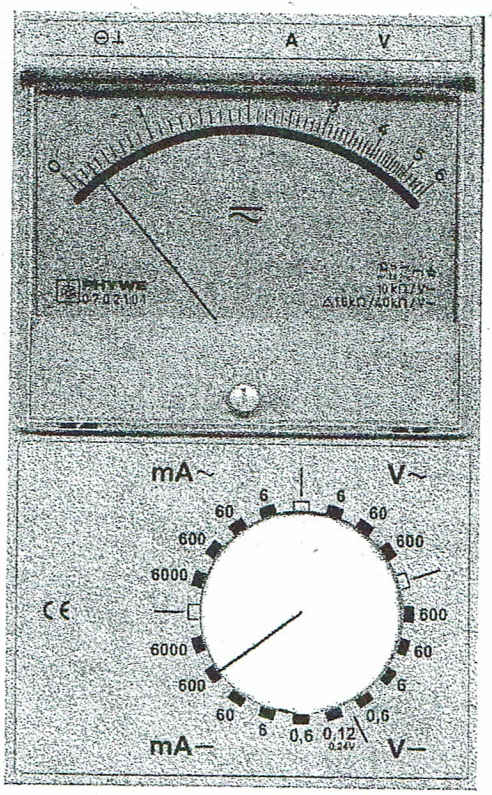

I = 30 mA

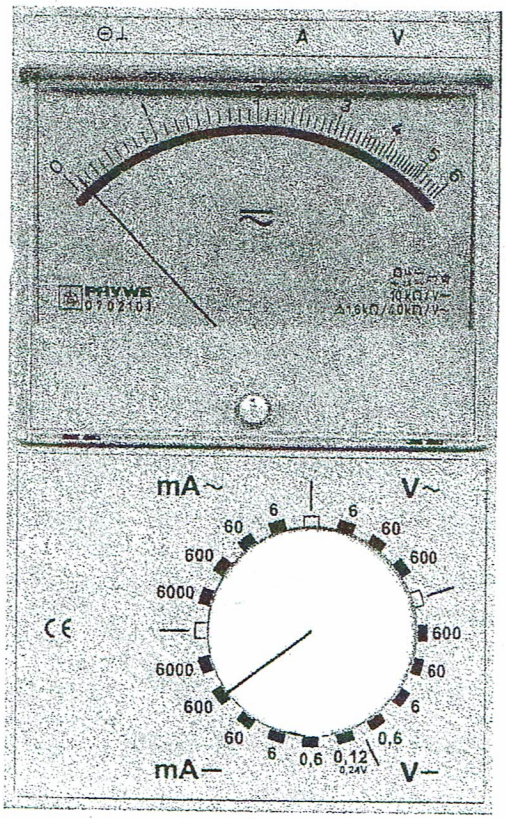

I = 10 mA

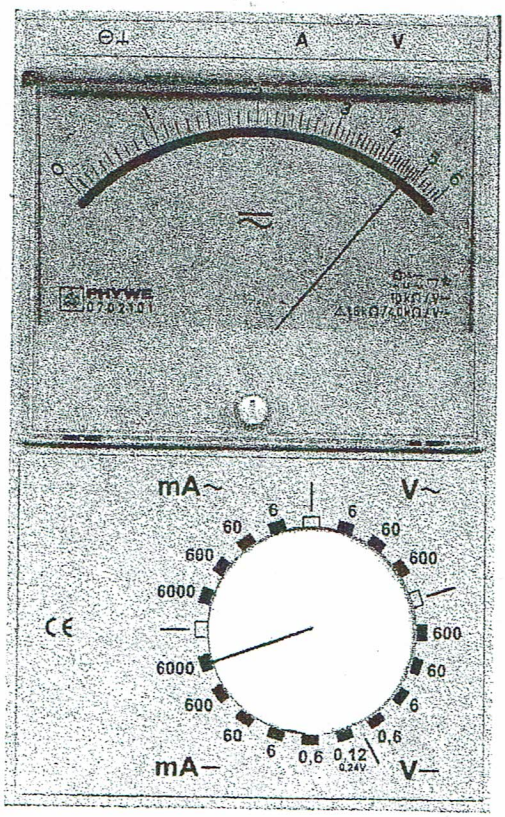

I = 4700 mA