Tên: ……..Lớp: ……

Bài tập toán 6

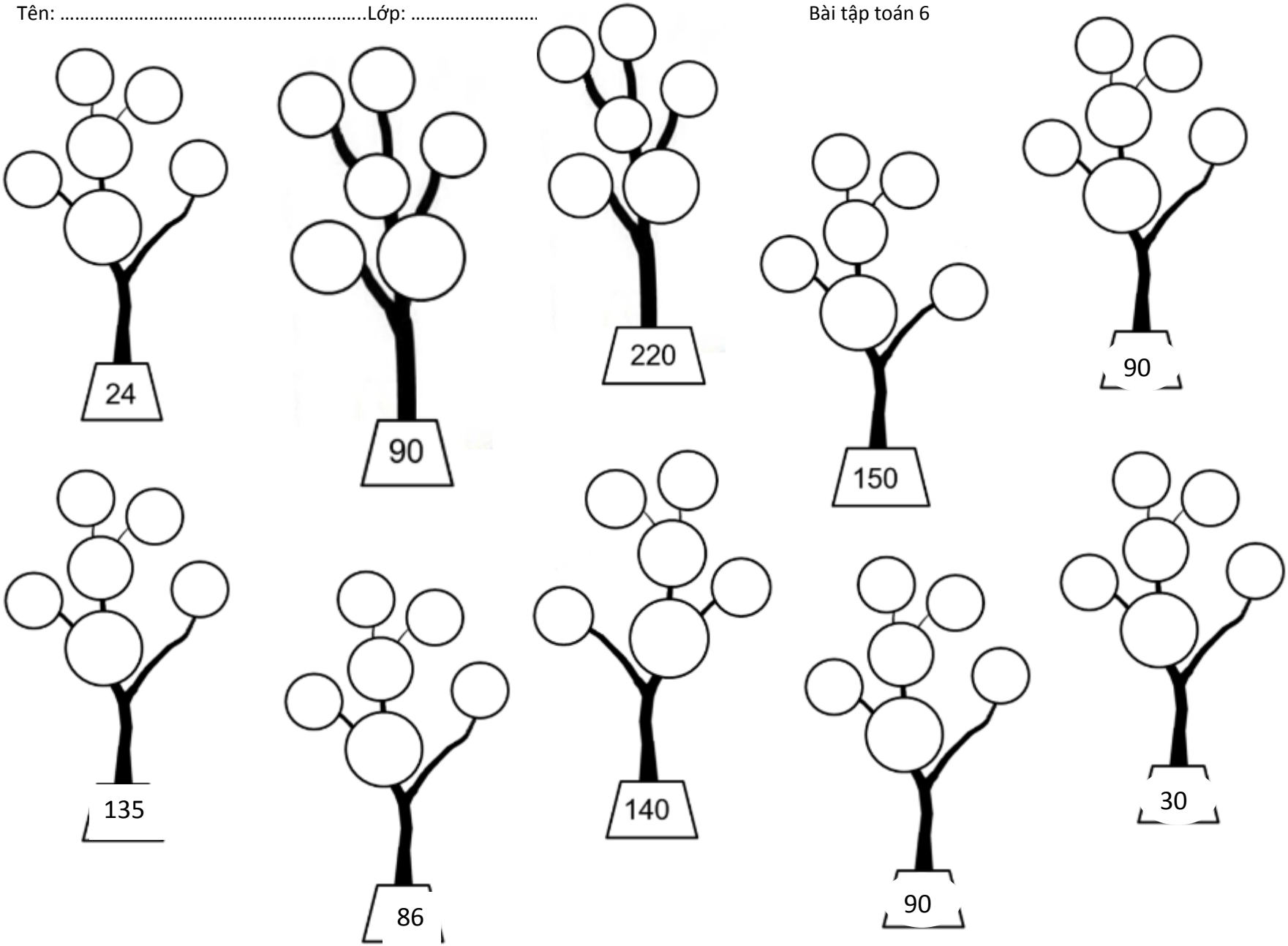

Hãy dùng phương pháp phân tích một số ra thừa số nguyên tố để điền vào các cây trên. Sau đó sử dụng màu để vẽ bài làm của mình thành một rừng cây. (nếu thiếu ô tròn các bạn hãy vẽ thêm vào)

Mr. Nguyen Minh Hieu