工作紙四:畫三角形

姓名：_____（　）　班別：_____　日期：_____

題 1

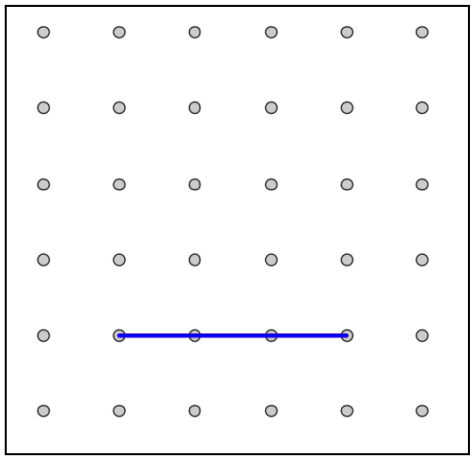

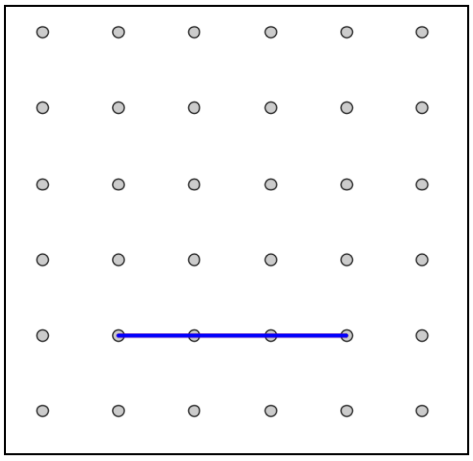

(a)　在下列圖中**加上兩條直線**，畫出**兩個形狀不同**的**直角三角形**。

題 1

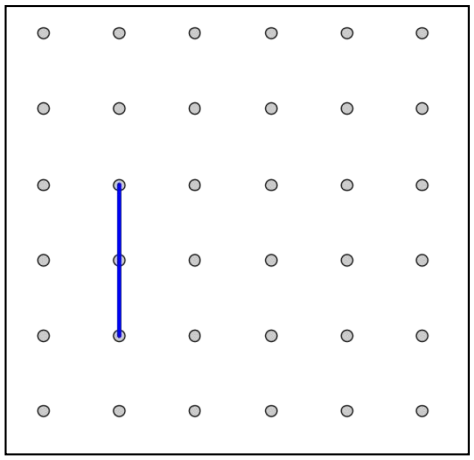

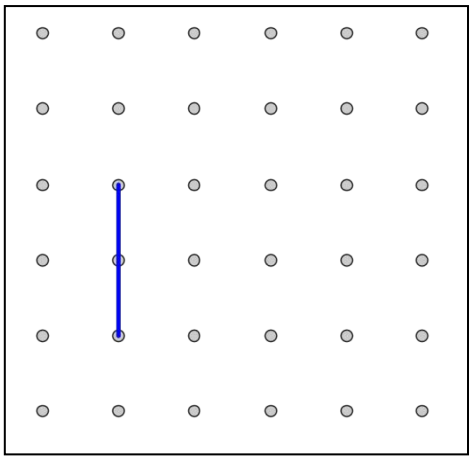

(b)　在下列圖中**加上兩條直線**，畫出**兩個形狀不同**的**直角三角形**。

題 1

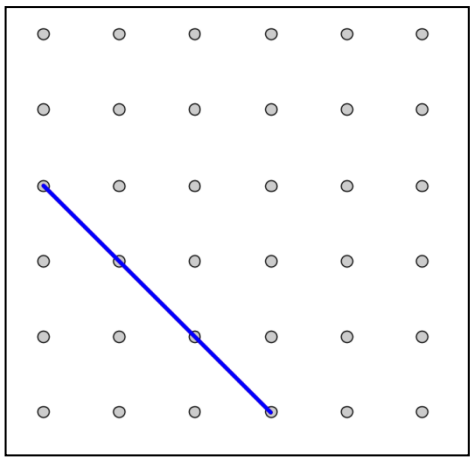

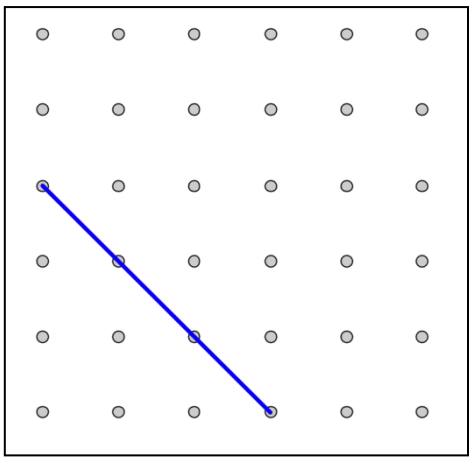

(c)　在下列圖中**加上兩條直線**，畫出**兩個形狀不同**的**直角三角形**。

題 1

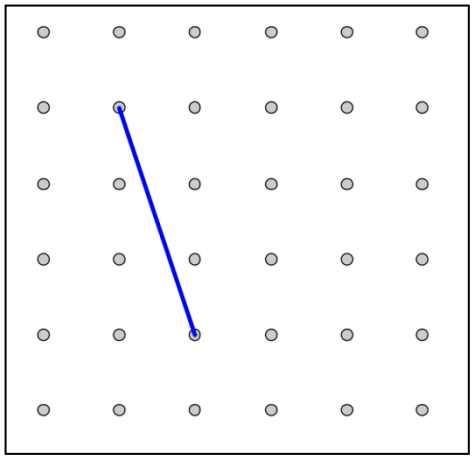

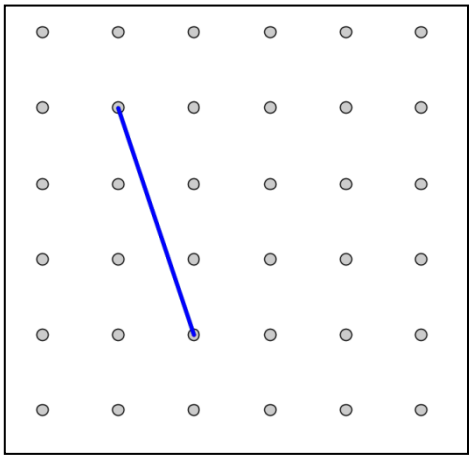

(d)　在下列圖中**加上兩條直線**，畫出**兩個形狀不同**的**直角三角形**。

題 1

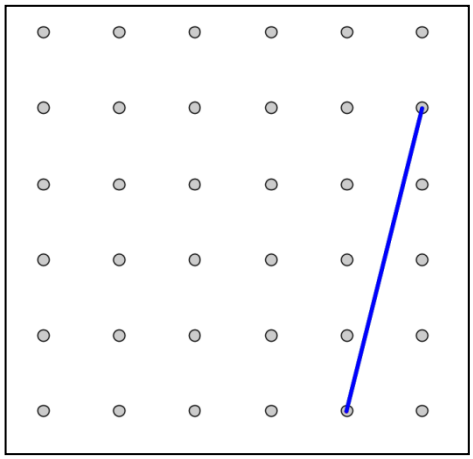

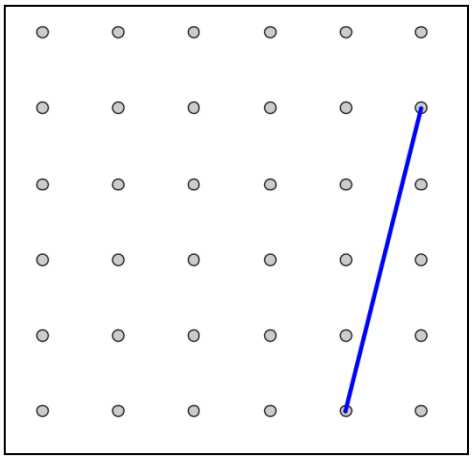

(e)　在下列圖中**加上兩條直線**，畫出**兩個形狀不同**的**直角三角形**。

題 1

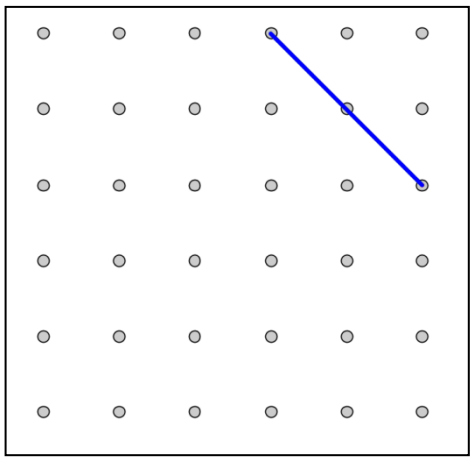

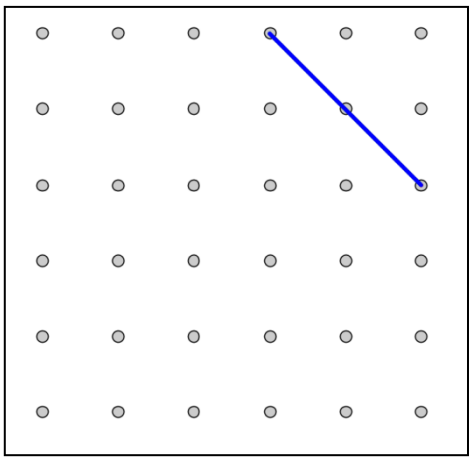

(f)　在下列圖中**加上兩條直線**，畫出**兩個形狀不同**的**直角三角形**。

題 2

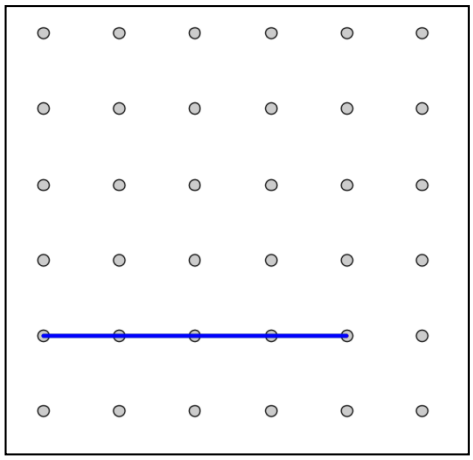

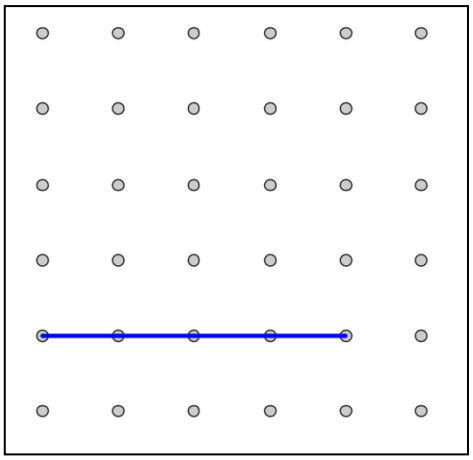

(a) 在下列圖中**加上兩條直線**，畫出**兩個形狀不同**的**等腰三角形**。

題 2

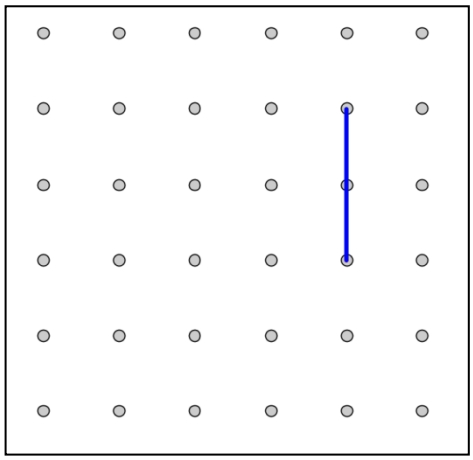

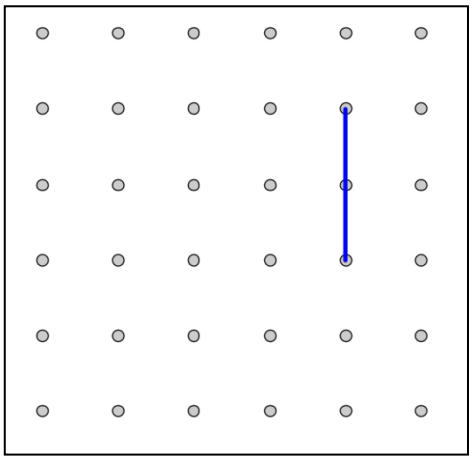

(b) 在下列圖中**加上兩條直線**，畫出**兩個形狀不同**的**等腰三角形**。

題 2

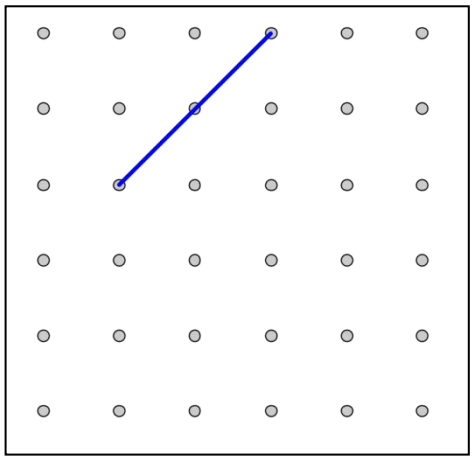

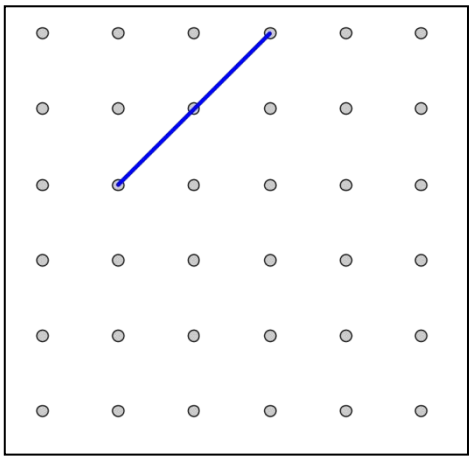

(c) 在下列圖中**加上兩條直線**，畫出**兩個形狀不同**的**等腰三角形**。

題 2

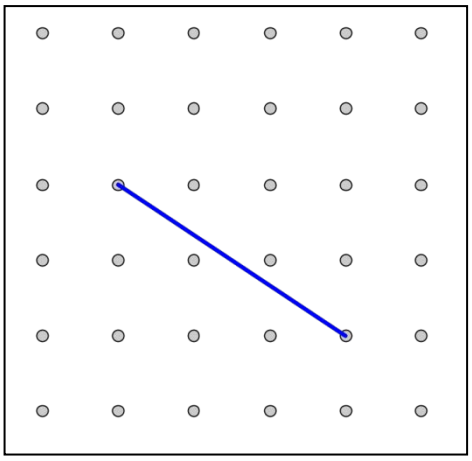

(d)　在下圖中**加上兩條直線**，畫出一個**等腰三角形**。

題 2

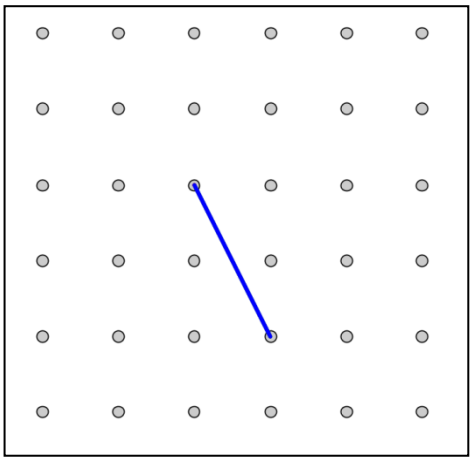

(e)　在下圖中**加上兩條直線**，畫出一個**等腰三角形**。

題 3

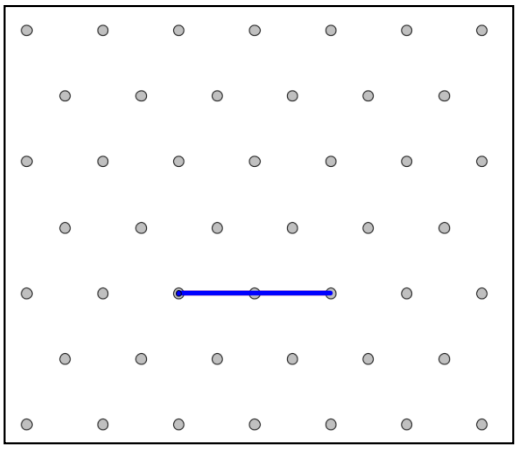

(a)　在下圖中**加上兩條直線**，畫出一個**等邊三角形**。

題 3

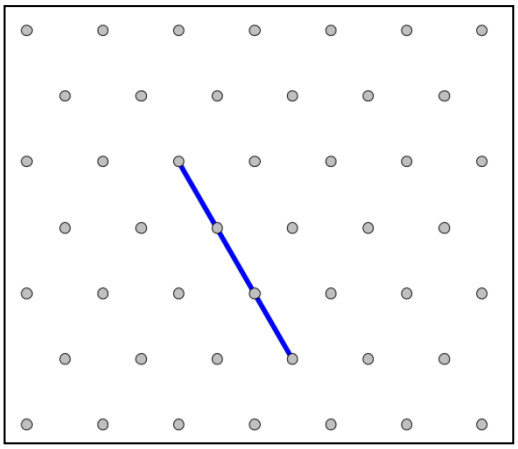

(b)　在下圖中**加上兩條直線**，畫出一個**等邊三角形**。

題 3

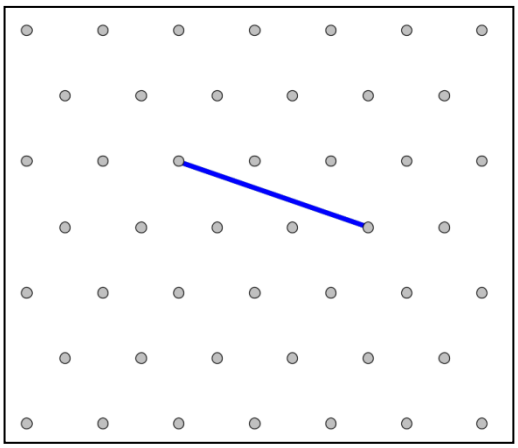

(c)　在下圖中**加上兩條直線**，畫出一個**等邊三角形**。

題 3

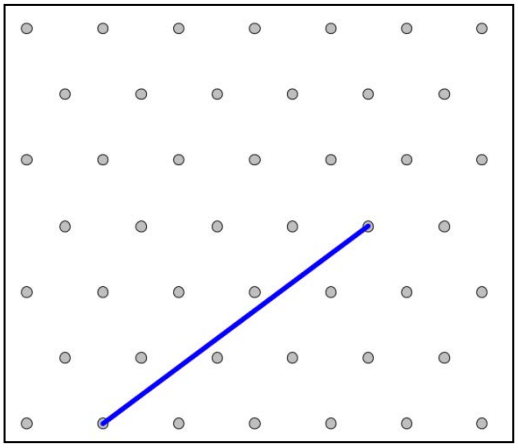

(d)　在下圖中**加上兩條直線**，畫出一個**等邊三角形**。

題 4

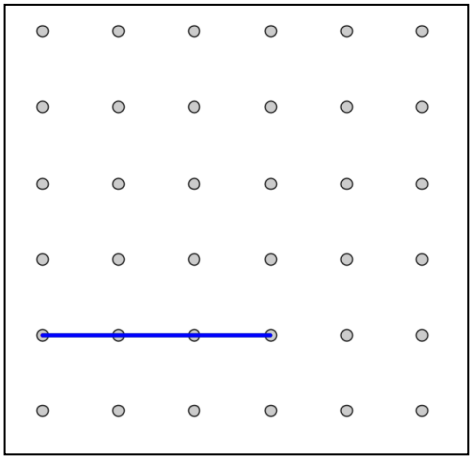

(a)　在下圖中**加上兩條直線**，畫出一個既是**等腰三角形**又是**直角三角形**的三角形。

題 4

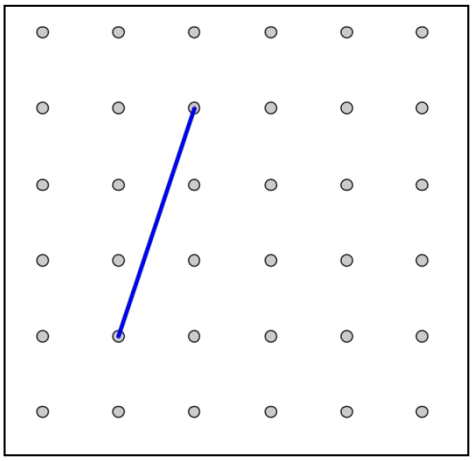

(b)　在下列圖中**加上兩條直線**，畫出一個既是**等腰三角形**又是**直角三角形**的三角形。